Poder do teste

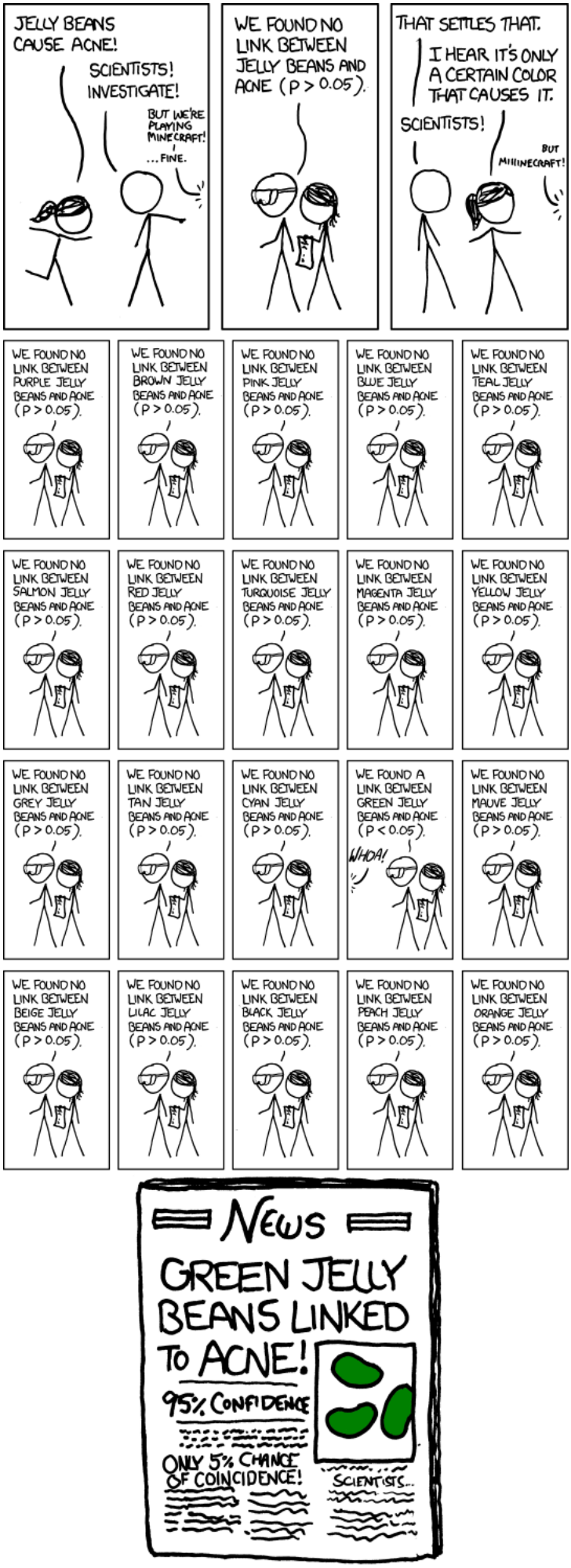
JELLY BEANS CAUSE ACNE!
SCIENTISTS! INVESTIGATE!
BUT WE'RE PLAYING MINECRAFT!
...FINE.
WE FOUND NO LINK BETWEEN JELLY BEANS AND ACNE (P > 0.05).
THAT SETTLES THAT.
I HEAR IT'S ONLY A CERTAIN COLOR THAT CAUSES IT.
SCIENTISTS!
BUT MINECRAFT!
WE FOUND NO LINK BETWEEN PURPLE JELLY BEANS AND ACNE (P > 0.05).
WE FOUND NO LINK BETWEEN BROWN JELLY BEANS AND ACNE (P > 0.05).
WE FOUND NO LINK BETWEEN PINK JELLY BEANS AND ACNE (P > 0.05).
WE FOUND NO LINK BETWEEN BLUE JELLY BEANS AND ACNE (P > 0.05).
WE FOUND NO LINK BETWEEN TEAL JELLY BEANS AND ACNE (P > 0.05).
WE FOUND NO LINK BETWEEN SALMON JELLY BEANS AND ACNE (P > 0.05).
WE FOUND NO LINK BETWEEN RED JELLY BEANS AND ACNE (P > 0.05).
WE FOUND NO LINK BETWEEN TURQUOISE JELLY BEANS AND ACNE (P > 0.05).
WE FOUND NO LINK BETWEEN MAGENTA JELLY BEANS AND ACNE (P > 0.05).
WE FOUND NO LINK BETWEEN YELLOW JELLY BEANS AND ACNE (P > 0.05).
WE FOUND NO LINK BETWEEN GREY JELLY BEANS AND ACNE (P > 0.05).
WE FOUND NO LINK BETWEEN TAN JELLY BEANS AND ACNE (P > 0.05).
WE FOUND NO LINK BETWEEN CYAN JELLY BEANS AND ACNE (P > 0.05).
WE FOUND A LINK BETWEEN GREEN JELLY BEANS AND ACNE (P < 0.05).
WHOA!
WE FOUND NO LINK BETWEEN MAUVE JELLY BEANS AND ACNE (P > 0.05).
WE FOUND NO LINK BETWEEN BEIGE JELLY BEANS AND ACNE (P > 0.05).
WE FOUND NO LINK BETWEEN LILAC JELLY BEANS AND ACNE (P > 0.05).
WE FOUND NO LINK BETWEEN BLACK JELLY BEANS AND ACNE (P > 0.05).
WE FOUND NO LINK BETWEEN PEACH JELLY BEANS AND ACNE (P > 0.05).
WE FOUND NO LINK BETWEEN ORANGE JELLY BEANS AND ACNE (P > 0.05).
NEWS
GREEN JELLY BEANS LINKED TO ACNE!
95% CONFIDENCE
ONLY 5% CHANCE OF COINCIDENCE!
SCIENTISTS...

O poder do teste é a capacidade de um desenho experimental rejeitar a hipótese nula quando ela de fato deveria ser rejeitada. Ou seja, o quanto o teste, associado ao nosso desenho experimental, consegue detectar efeitos existentes. O poder do teste é expresso pela proporção de vezes que o teste rejeita corretamente a hipótese nula, caso reproduzíssemos o experimento muitas vezes. O poder do teste pode ser também definido como o complemento do erro tipo II. Erro tipo II é a probabilidade de não rejeitar a H_0 quando ela deveria ser rejeitada. O poder do teste está associado a três componentes importantes do nosso desenho experimental:

- (1) tamanho do efeito mínimo que se quer diagnosticar
- (2) tamanho amostral
- (3) erro tipo I (nível de significância)

Simulando o poder do teste

A simulação abaixo foi desenvolvida pelo doutorando em psicologia Kristoffer Magnusson no seu site R←Psychologist, para exemplificar o poder do teste e sua relação aos três componentes acima. Nessa simulação o tamanho do efeito é calculado como a diferença padronizada (escala de desvio padrão) entre duas médias.

Em **Settings solve for:** selecione a estimativa do “Power”, mude os outros parâmetros para ver como o poder do teste varia. Assim como o nível de significância, o poder do teste não tem um valor padrão, mas há uma cultura científica de fixar o valor do erro tipo II em 20% e consequentemente o valor do poder to teste em 80% (0.8). Caso esteja com dificuldade para visualizar a simulação, vá ao site original RPsychologist.

Exercício

1. Poder do teste a posteriori

1) Utilizando a simulação acima, calcule o poder do teste para o tamanho das pessoas da turma supondo um tamanho de efeito igual ao estimado na amostragem. Veja como calcular o tamanho do efeito padronizado na caixa amarela abaixo.

2) Suponha que o tamanho de efeito na população fosse de 5 cm de diferença, qual o poder do teste nesse cenário?

3) Agora calcule o poder do teste para o tamanho de efeito com diferença de apenas 1 cm na população.

O tamanho de efeito padronizado (Cohen's d) é obtido pela valor do efeito (diferença) na escala da medida dividido pelo desvio padrão. Note que o desvio padrão dos grupos deve ser igual para satisfazer a premissa de homogeneidade da variância. Entretanto, o valor pode diferir na sua amostra simplesmente pelo acaso. Para fins práticos vamos calcular a valor da média de cada grupo dividido

pela desvio do grupo e depois subtrair esses valores, como a formula abaixo.

$$\frac{\bar{x}_h - \bar{x}_m} {(\frac{s_h +s_m}{2})}$$

2. Tamanho de efeito mínimo detectável

4) Calcule o tamanho de efeito mínimo detectável no teste de altura entre homens e mulheres de Planeco. Considere o poder do teste de 80% e alfa de 5%. O valor encontrado de tamanho de efeito corresponde a quantos centímetros de diferença entre homens e mulheres?

3. Ajuste no planejamento

5) Calcule o tamanho amostral necessário para detectar um tamanho de efeito de 5 cm de diferença com um poder do teste de 95% e um alfa de 5%. Faça o mesmo para um alfa de 1%.

6) Que tamanho amostral seria necessário para um poder do teste igual a 99% no cenário definido no tópico 3?

From:
http://labtrop.ib.usp.br/ - **Laboratório de Ecologia de Florestas Tropicais**

Permanent link:
http://labtrop.ib.usp.br/doku.php?id=cursos:planeco2020:roteiro:powertest

Last update: **2021/03/01 15:59**